1 Completa.

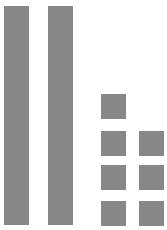

→ ☐ + ☐ = ☐ →

D	U

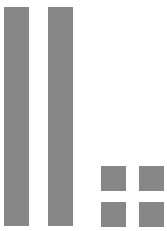

→ ☐ + ☐ = ☐ →

D	U

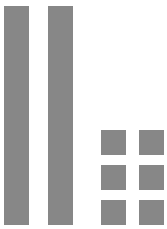

→ ☐ + ☐ = ☐ →

D	U

2 Escribe y rodea el número mayor en cada caso.

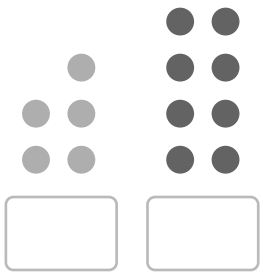

☐ ☐

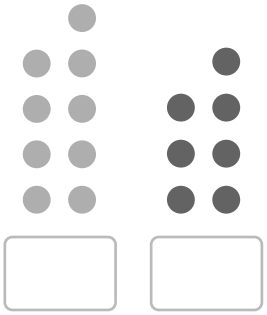

☐ ☐

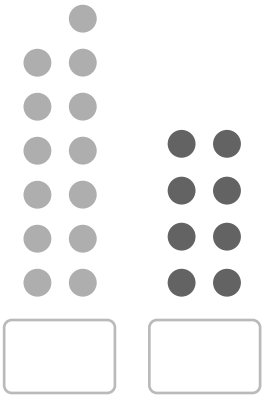

☐ ☐

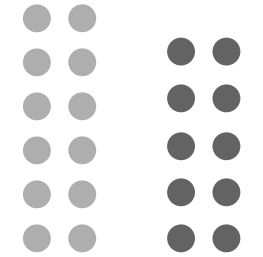

☐ ☐

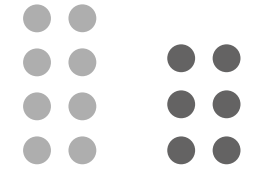

☐ ☐

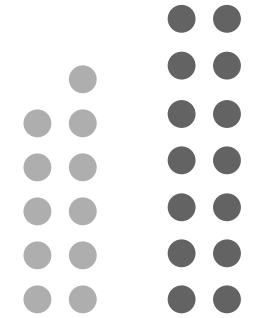

☐ ☐

© Grupo Anaya, S. A. Material imprimible autorizado.

1 ¿Cuántas hay en total? Suma contando hacia delante.

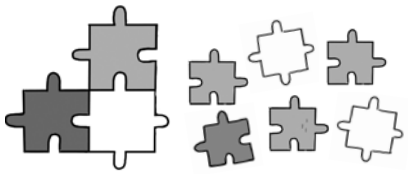

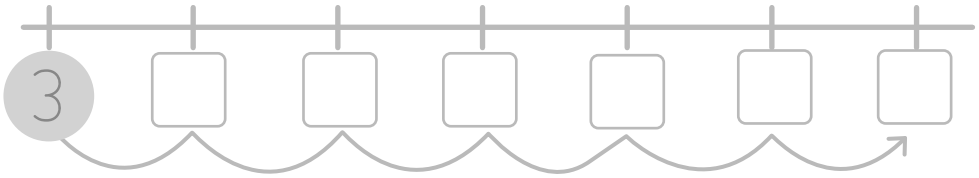

Tengo 3 piezas. Coloco 6 más.

3 + 6 = ☐

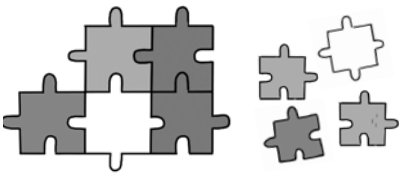

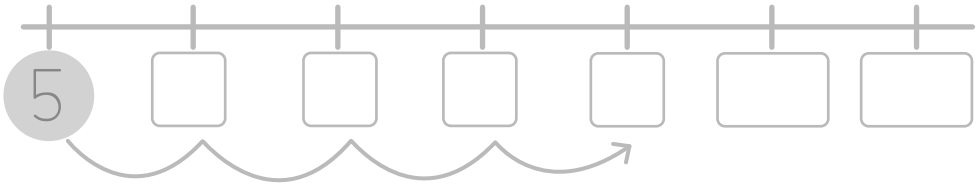

Tengo 5 piezas. Coloco 4 más.

5 + 4 = ☐

2 ¿Cuántos quedan? Resta contando hacia atrás.

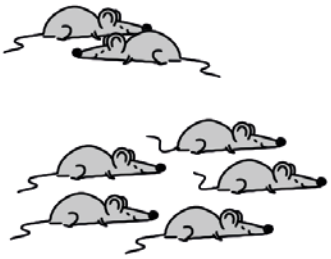

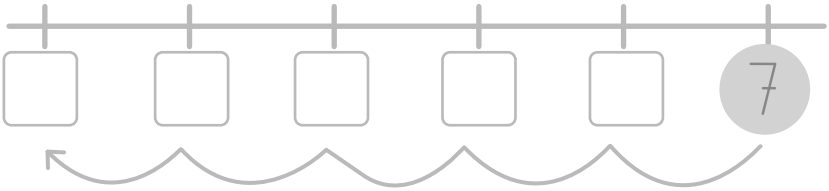

Hay 7 ratones. Se van 5.

7 − 5 = ☐

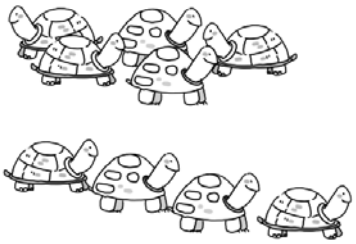

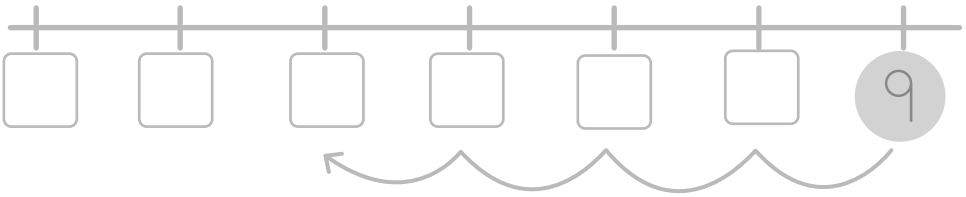

Hay 9 tortugas. Se van 4.

9 − 4 = ☐

© Grupo Anaya, S. A. Material imprimible autorizado.

1

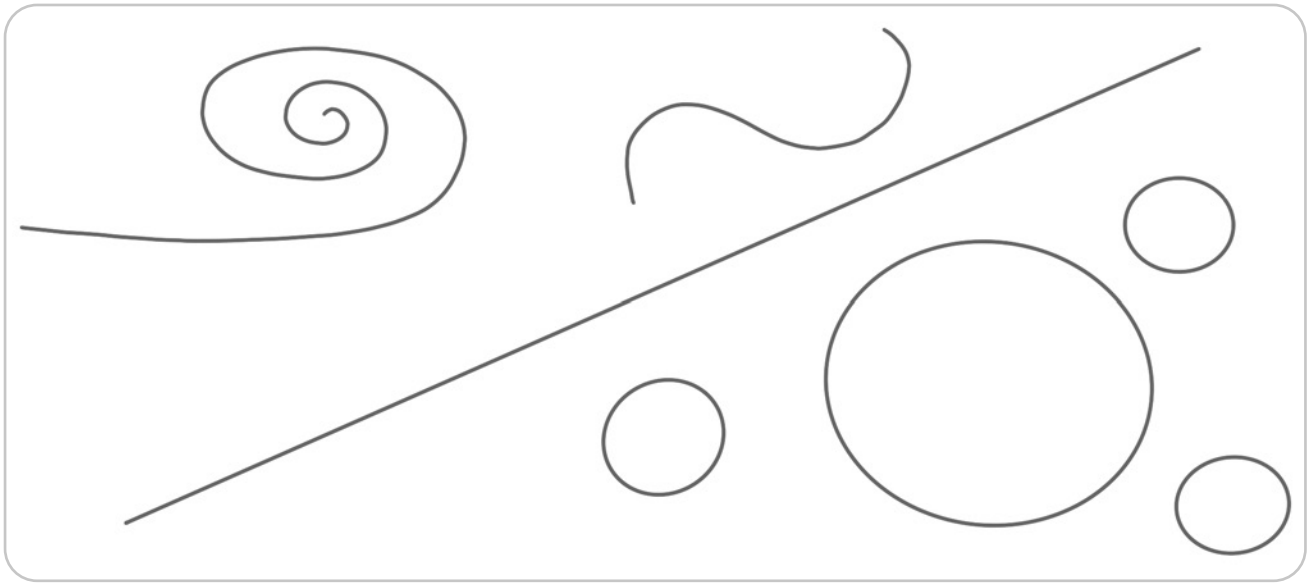

Repasa según el código.

azul ⟶ líneas rectas

verde ⟶ líneas curvas abiertas

amarillo ⟶ líneas curvas cerradas

2 ¿Qué tipo de líneas ves en estos números? Señala.

	0	1	2	3	4	5
línea recta						
línea curva abierta						
línea curva cerrada						

© Grupo Anaya, S. A. Material imprimible autorizado.